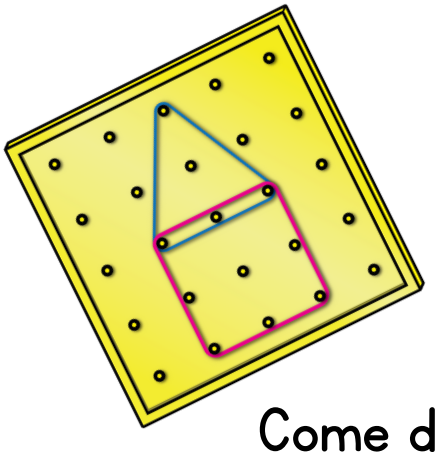

GEOPASQUA!

Matematica in gioco

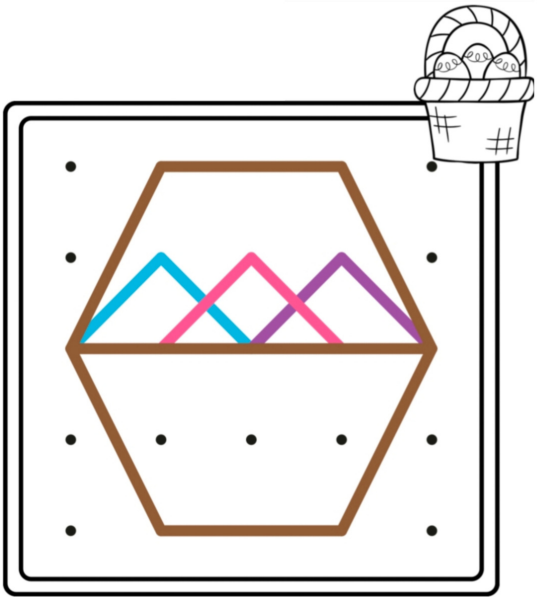

Come definiresti in base ai lati e agli angoli i triangoli dentro il cestino?

- - - - - - - - - - - -

- - - - - - - - - - - -

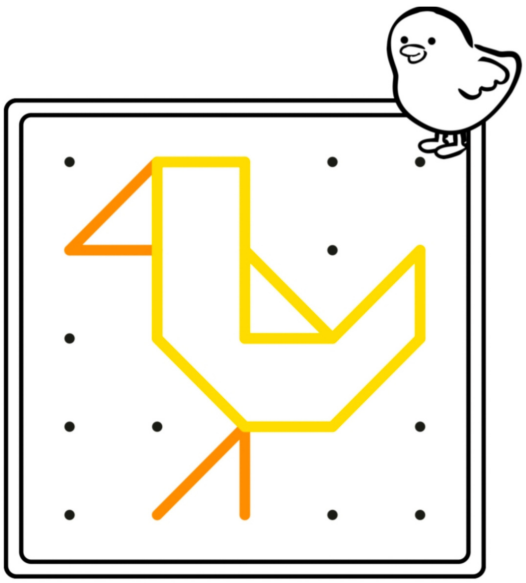

Che frazione del totale rappresenta il becco del pulcino (escluse le zampe)?

- - - - - - - - - - - -

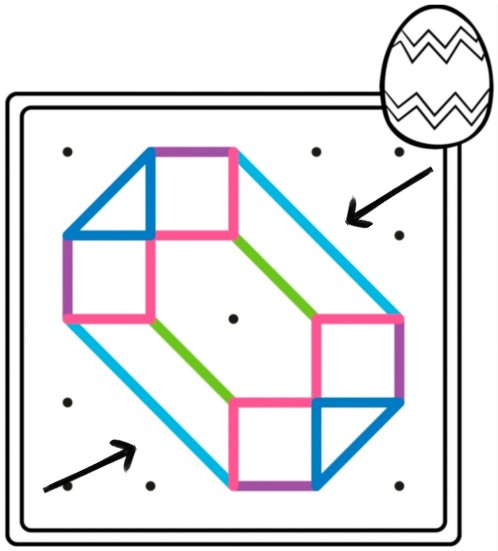

Come sono tra loro le due linee indicate dalle frecce?

- - - - - - - - - - - -