# SCOPRI IL RITMO

Ripassa le tabelline poi scopri il ritmo
che regola ogni salto

*Matematica in gioco*

Nome: _____ Classe_____

**1.** 2 → 4 → 8 → 16 → 32 → 64

☐ ☐ ☐ ☐ ☐

**2.** 160 → 80 → 40 → 20 → 10 → 5

☐ ☐ ☐ ☐ ☐

**3.** 1 → 3 → 9 → 27 → 81 → 243

☐ ☐ ☐ ☐ ☐

**4.** 32 → 16 → 8 → 4 → 2 → 1

☐ ☐ ☐ ☐ ☐

**5.** 1 → 5 → 25 → 125 → 625 → 3125

☐ ☐ ☐ ☐ ☐